1 **Hoe lang duurt het?**
Zet in de goede volgorde.
Van kort naar lang.

2 weken	2 dagen	juni	4 dagen	een half jaar
december	1 week	7 maanden	40 dagen	een jaar

2 **Onderstreep het goede antwoord.**

a	b	c	●
De maand februari heeft:	Het jaar 2015 heeft:	3 weken na 21 juni is het:	De middelste dag van het jaar is:
28 dagen	364 dagen	10 juli	30 juni
30 dagen	365 dagen	11 juli	1 juli
31 dagen	366 dagen	12 juli	2 juli

3 **Onderstreep het goede antwoord.**

a	b	c	●
234 + 675 =	504 – 255 =	12 × 34 =	801 : 9 =
909	241	408	91
819	259	416	99
809	249	396	89

4 **Onderstreep het goede antwoord.**

a	b	c	●
1 m is:	Een halve km is:	100 cl is:	25 dm is:
meer dan 100 cm	meer dan 50 m	10 ml	minder dan $2\frac{1}{2}$ m
minder dan 100 cm	minder dan 500 m	1 dl	precies $\frac{1}{2}$ m
precies 100 cm	precies 50 m	1 l	meer dan $2\frac{1}{2}$ m

5 **Onderstreep het goede antwoord.**

a	b	c	●
De helft van € 2,20 is:	De helft van € 6,70 is:	Het dubbele van € 4,55 is:	Een kwart van € 7 is:
€ 1,05	€ 3,85	€ 8,10	€ 2
€ 0,95	€ 3,35	€ 9,20	€ 1,75
€ 1,10	€ 3,75	€ 9,10	€ 1,25

1 **Maak de sommen.**

2 × 91 =

4 → × 25 → + 9 →

6 × 77 =

666 | 444 | 777

180: 2 × / 3 × / 60 × / 90 ×

280: 4 × / / / /

___ | ___ | 404; 101 | ___; ___; 303

1003
201
200 200

+ 6 ← × 10 ← × 100 ← 9

4 → × 25 → × 10 → + 1

Ik denk aan een getal.
Dat getal doe ik keer 2.
Ik tel er 1 bij op en krijg dan 1001.
Met welk getal begin ik? _____

Ik denk aan een getal.
Ik neem er de helft van en krijg 1001.
Met welk getal begin ik? _____

990 | 220 | ___; 770

1001
900
25 25

333 | 333 | ___; 666

9 × 33 =

5 → × 30 → × 2 →

7 × 39 =

60 blok 6 les 21 en 22

1 Hoe lang duurt het?

Zet in de goede volgorde.
Van kort naar lang.

2 weken	2 dagen	juni	4 dagen	een half jaar
december	1 week	7 maanden	40 dagen	een jaar

2 dagen → 4 dagen → 1 week → 2 weken → juni → december → 40 dagen → een half jaar → 7 maanden → een jaar

2 Onderstreep het goede antwoord.

a	b	c	●
De maand februari heeft:	Het jaar 2015 heeft:	3 weken na 21 juni is het:	De middelste dag van het jaar is:
28 dagen	364 dagen	10 juli	30 juni
30 dagen	365 dagen	11 juli	1 juli
31 dagen	366 dagen	12 juli	2 juli

3 Onderstreep het goede antwoord.

a	b	c	●
234 + 675 =	504 − 255 =	12 × 34 =	801 : 9 =
909	241	408	91
819	259	416	99
809	249	396	89

4 Onderstreep het goede antwoord.

a	b	c	●
1 m is:	Een halve km is:	100 cl is:	25 dm is:
meer dan 100 cm	meer dan 50 m	10 ml	minder dan 2½ m
minder dan 100 cm	minder dan 500 m	1 dl	precies 2½ m
precies 100 cm	precies 50 m	1 l	meer dan 2½ m

5 Onderstreep het goede antwoord.

a	b	c	●
De helft van € 2,20 is:	De helft van € 6,70 is:	Het dubbele van € 4,55 is:	Een kwart van € 7 is:
€ 1,05	€ 3,85	€ 8,10	€ 2
€ 0,95	€ 3,35	€ 9,20	€ 1,75
€ 1,10	€ 3,75	€ 9,10	€ 1,25

1 **Maak de sommen.**

2 × 91 = 182

4 —(× 25)→ 100 —(+ 9)→ 109

6 × 77 = 462

180
- 2 × 90
- 3 × 60
- 60 × 3
- 90 × 2

280
- 4 × 70
- 7 × 40
- 70 × 4
- 40 × 7

666 — 444 — 777
222 | 333
555

303 — 202 — 404
101 | 202
303

1003
500 | 503
299 | 201 | 302
200 | 99 | 102 | 200

6006 —(+ 6)→ 6000 —(× 10)→ 600 —(× 100)→ 6

4 —(× 25)→ 100 —(× 10)→ 1000 —(+ 1)→ 1001

Ik denk aan een getal.
Dat getal doe ik keer 2.
Ik tel er 1 bij op en krijg dan 1001.
Met welk getal begin ik? 500

Ik denk aan een getal.
Ik neem er de helft van en krijg 1001.
Met welk getal begin ik? 2002

990 — 440 — 660
550 | 220
770

1001
900 | 101
850 | 50 | 51
825 | 25 | 25 | 26

666 — 333 — 666
333 | 333
666

9 × 33 = 297

5 —(× 30)→ 150 —(× 2)→ 300

7 × 39 = 273