Werkblad 2 Rekenen – 23 maart 2020 – Groep 2

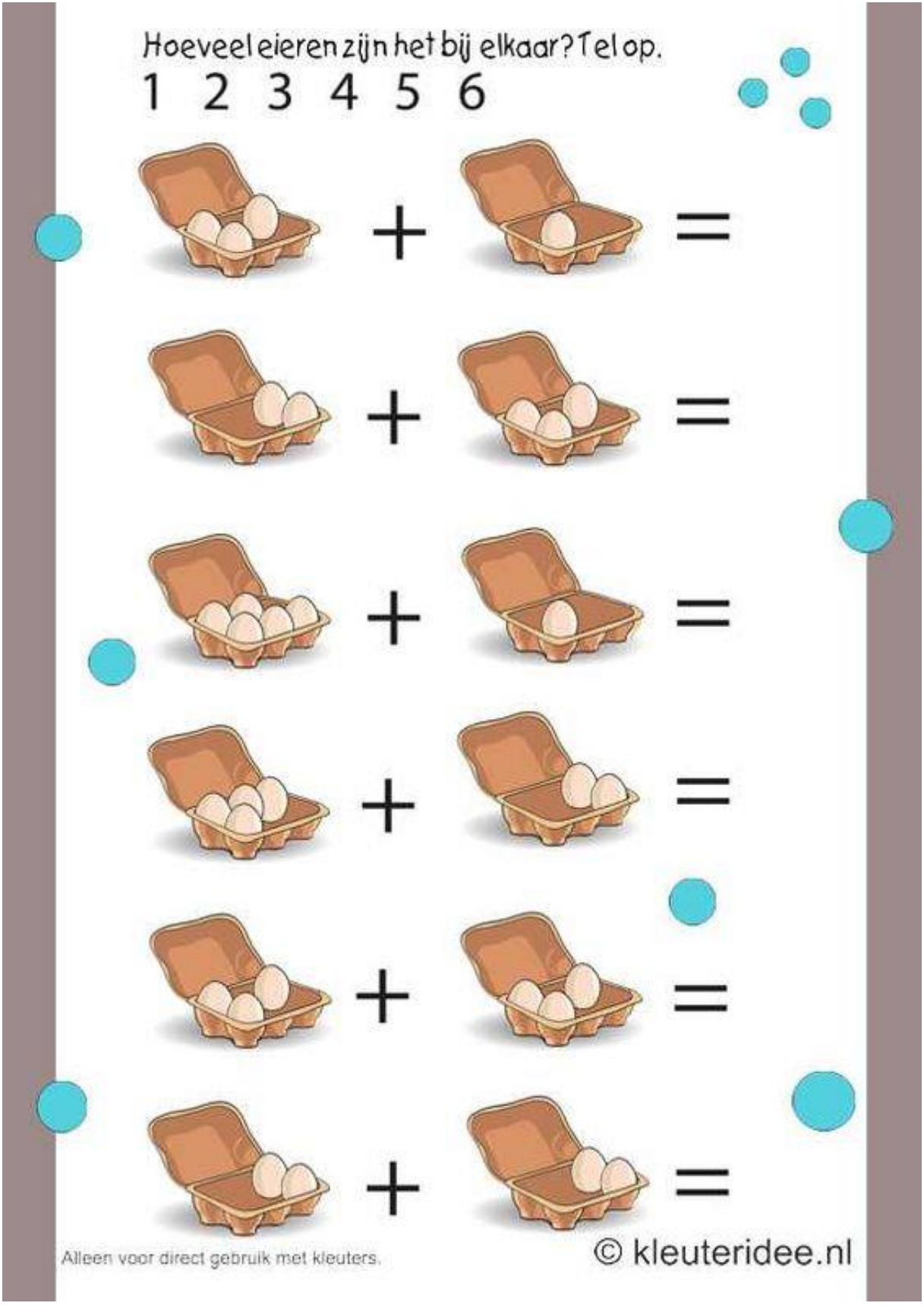